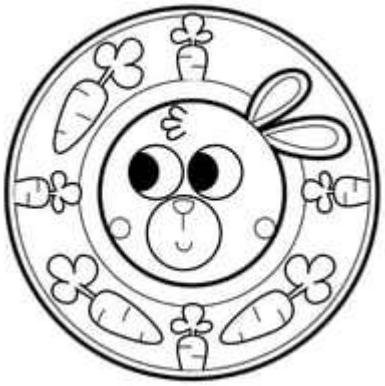

CE DOSSIER APPARTIENT À

_____

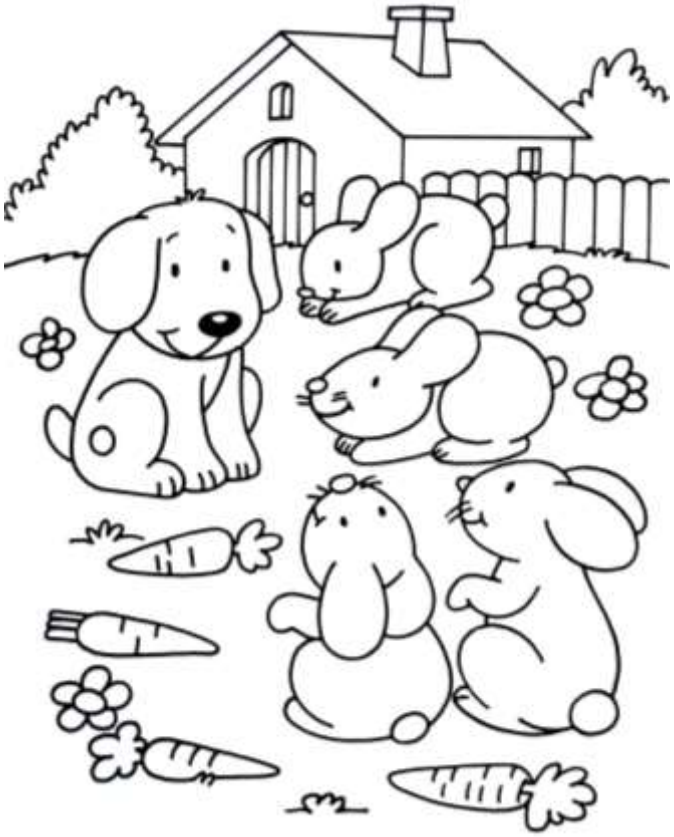

La date du jour : Hier nous étions… Aujourd'hui, nous sommes… Demain, nous serons…

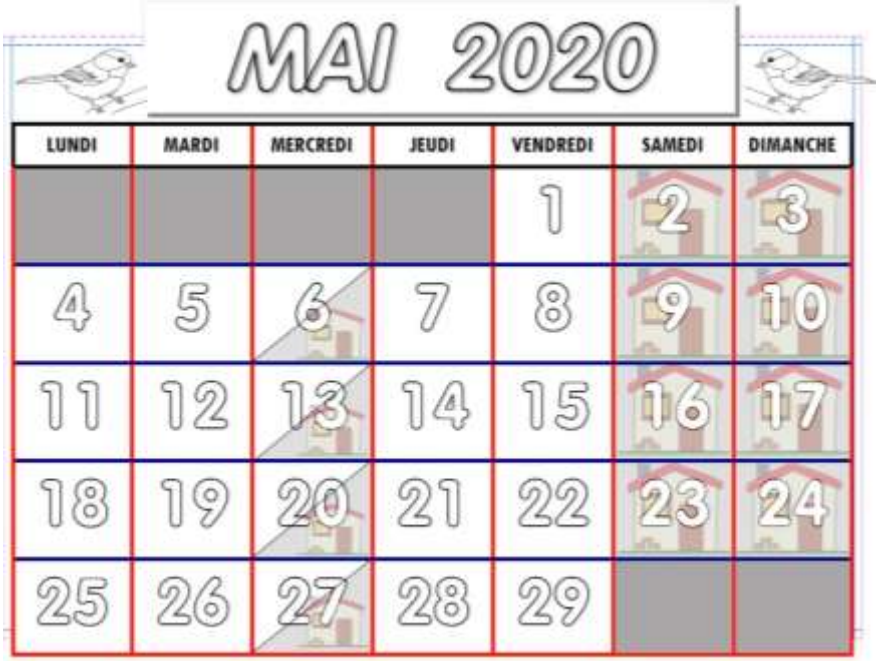

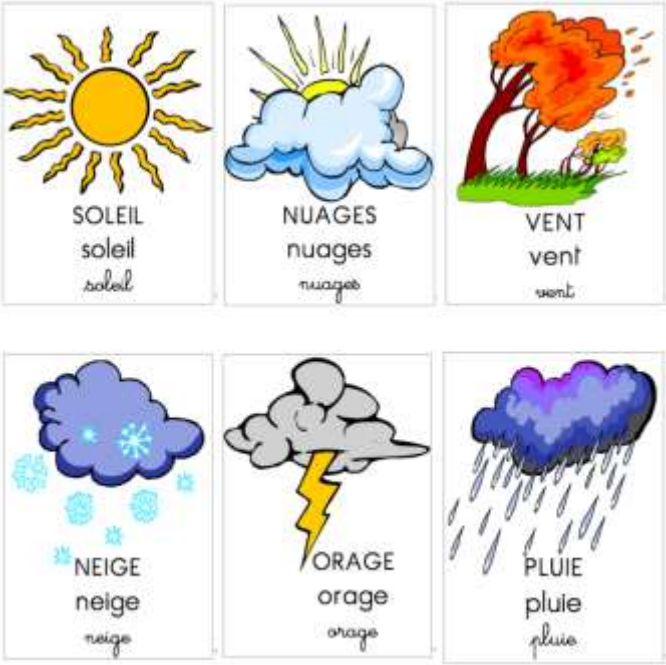

La météo. Quel temps fait-il ? Dans le ciel, je vois :

Dehors, je ressens qu'il fait :

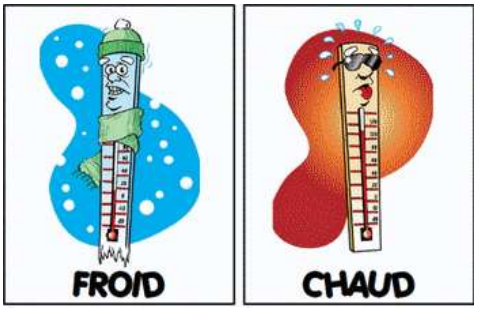

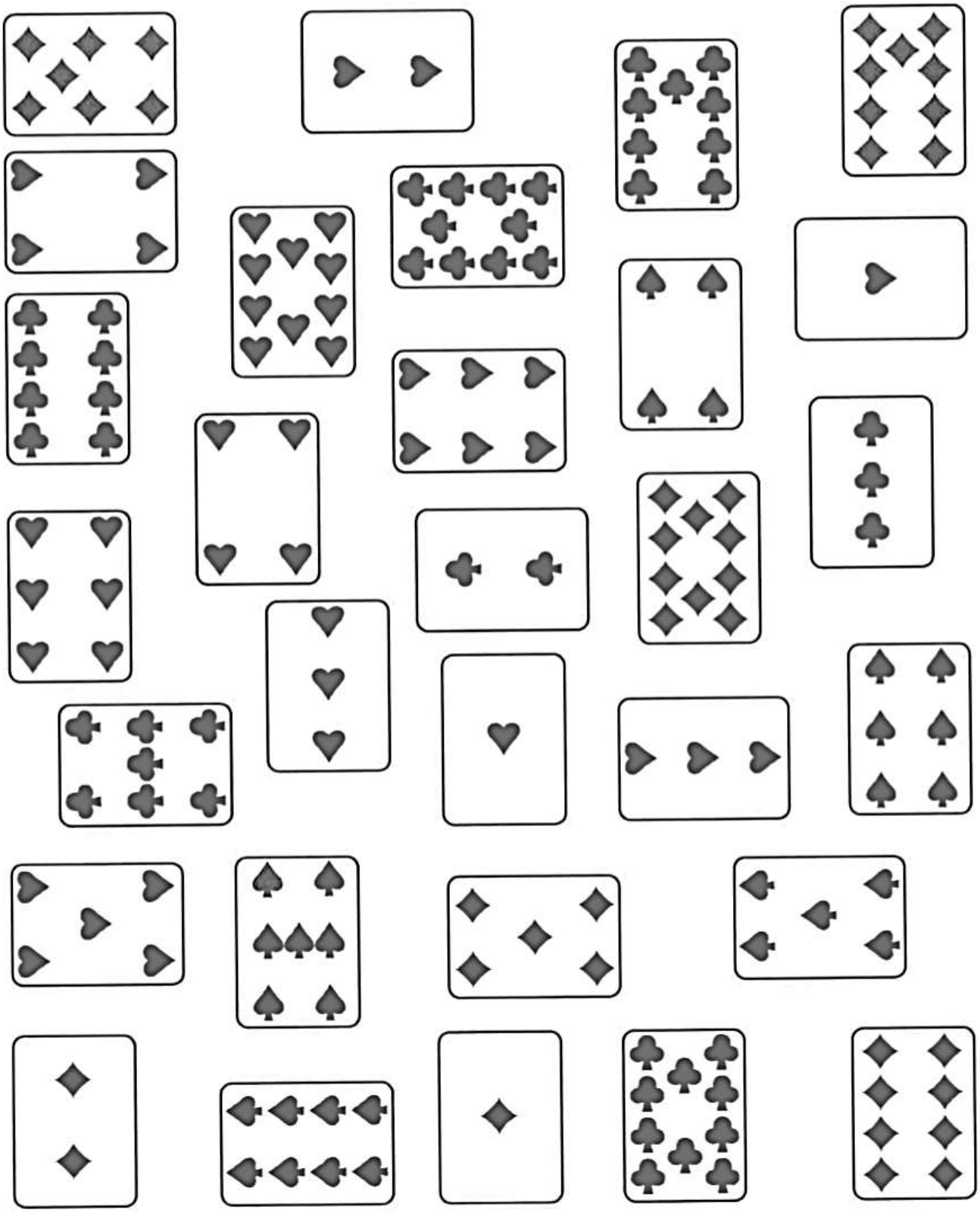

Math : Associer le nombre d'éléments d'un ensemble et le cardinal de cet ensemble. Découper les cartes de la page suivante et les coller dans ce tableau dans la case correspondant aux nombres de figures.

1	**6**
2	**7**
3	**8**
4	**9**
5	**10**

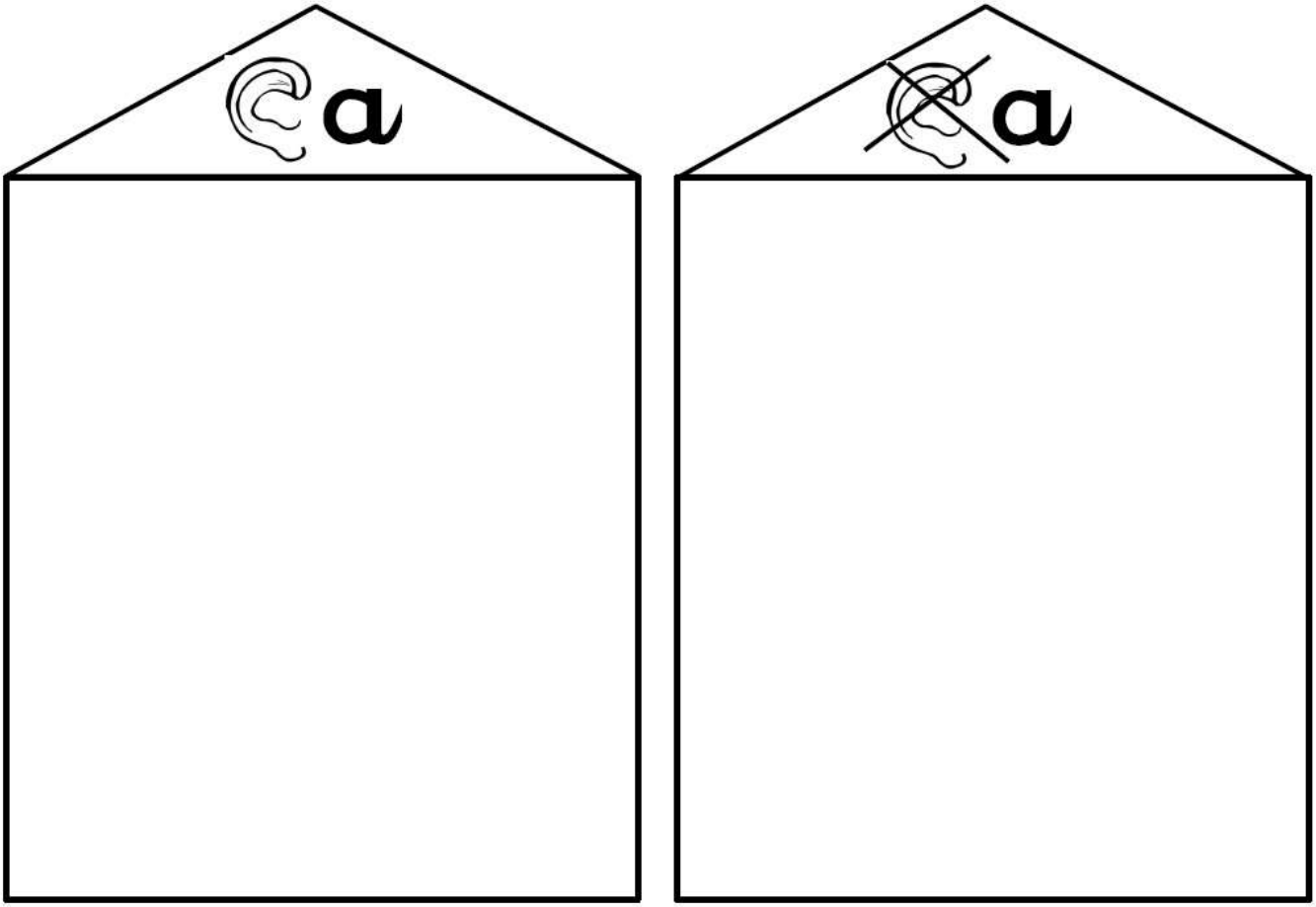

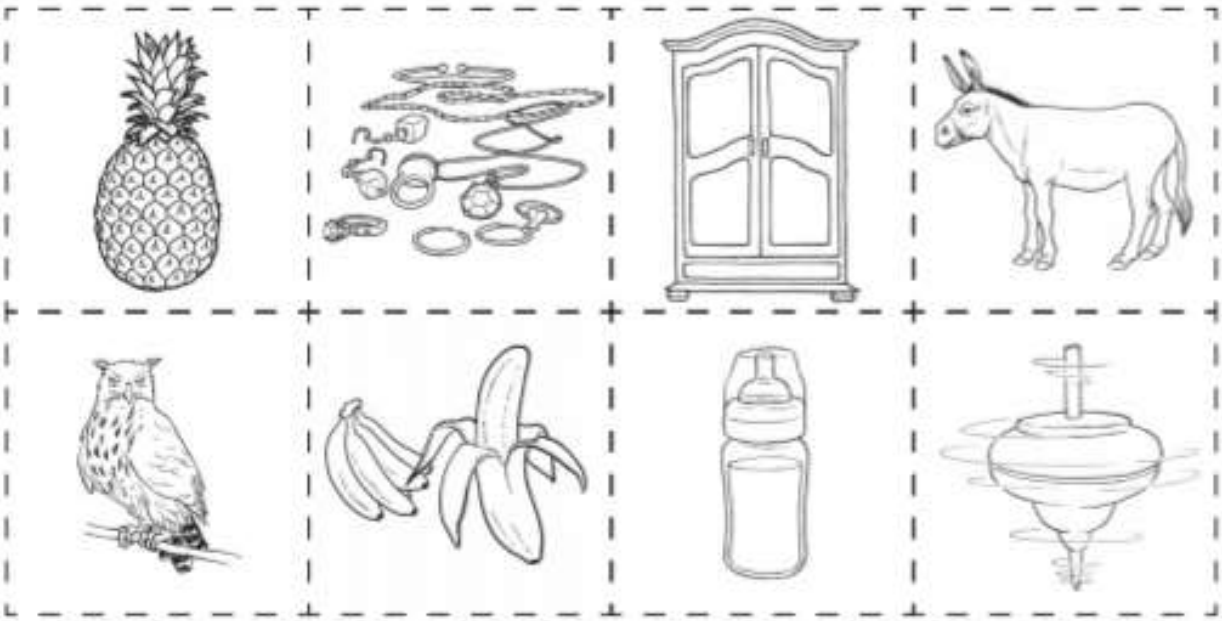

Français : Le son A [a] Découpe les images ci-dessous et colle-les dans la bonne maison si on n'entend le son ou non.

ananas - bijoux - armoire - âne
hibou - banane - biberon - toupie

FR- Reconnaissance visuelle :

1 -

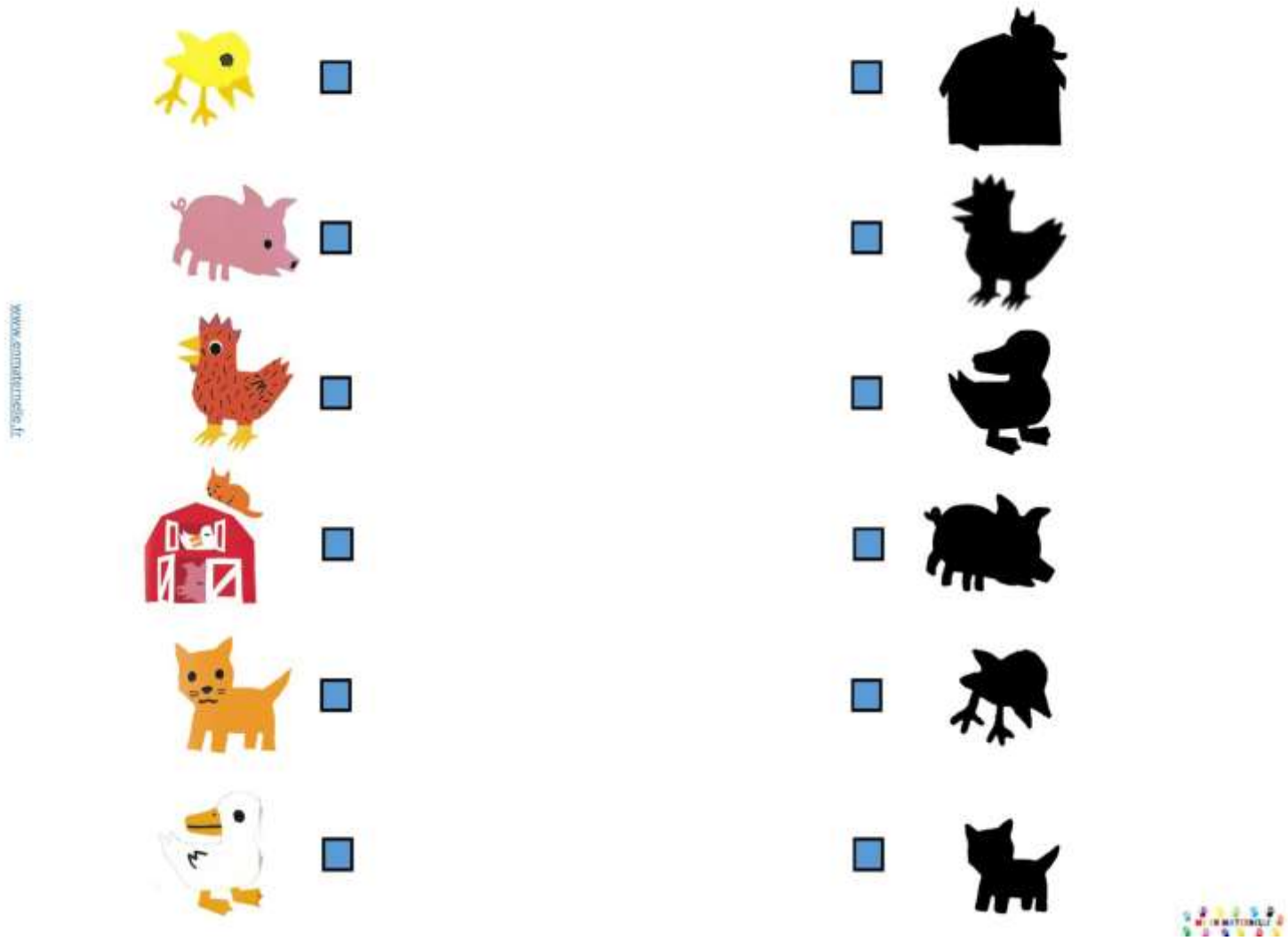

Relie ces animaux à leur ombre.

2 -

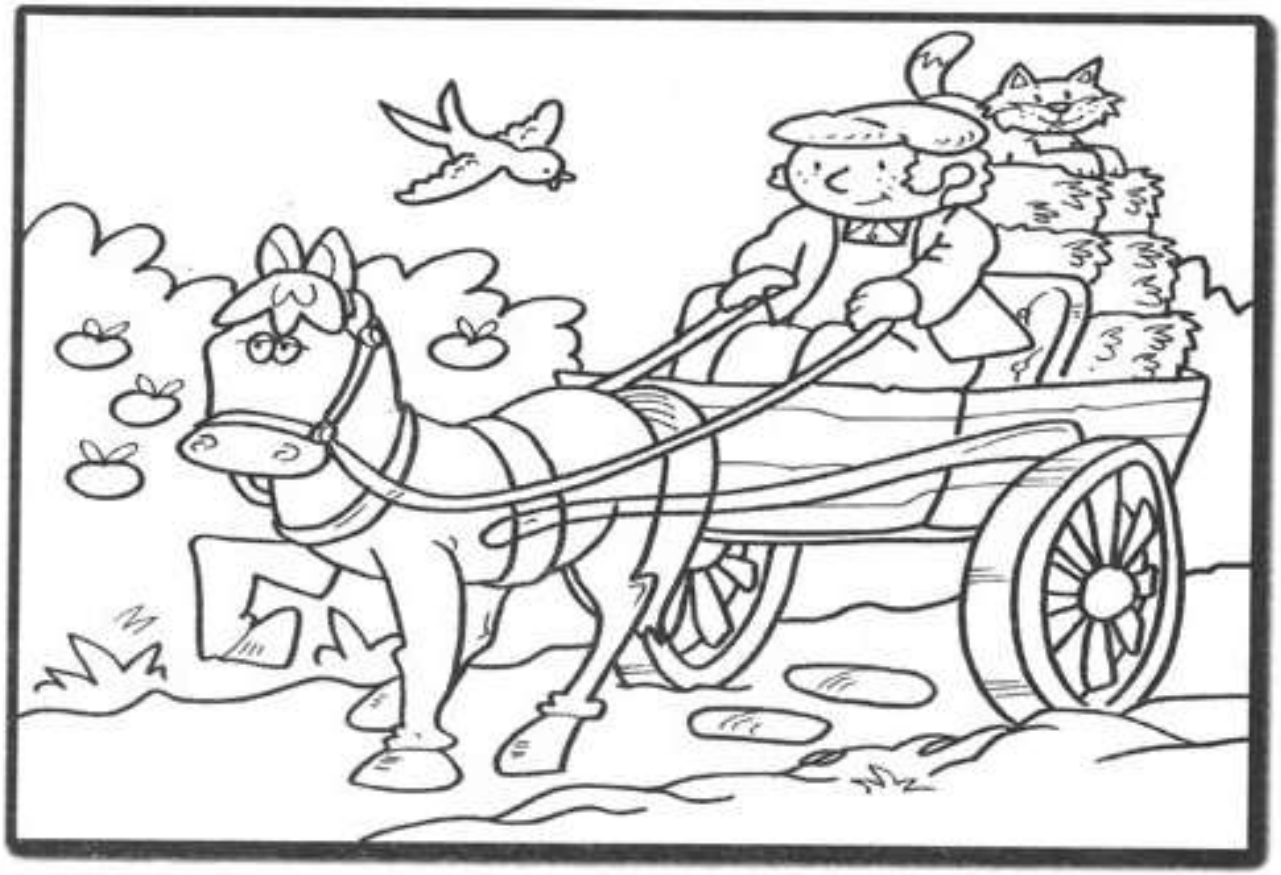

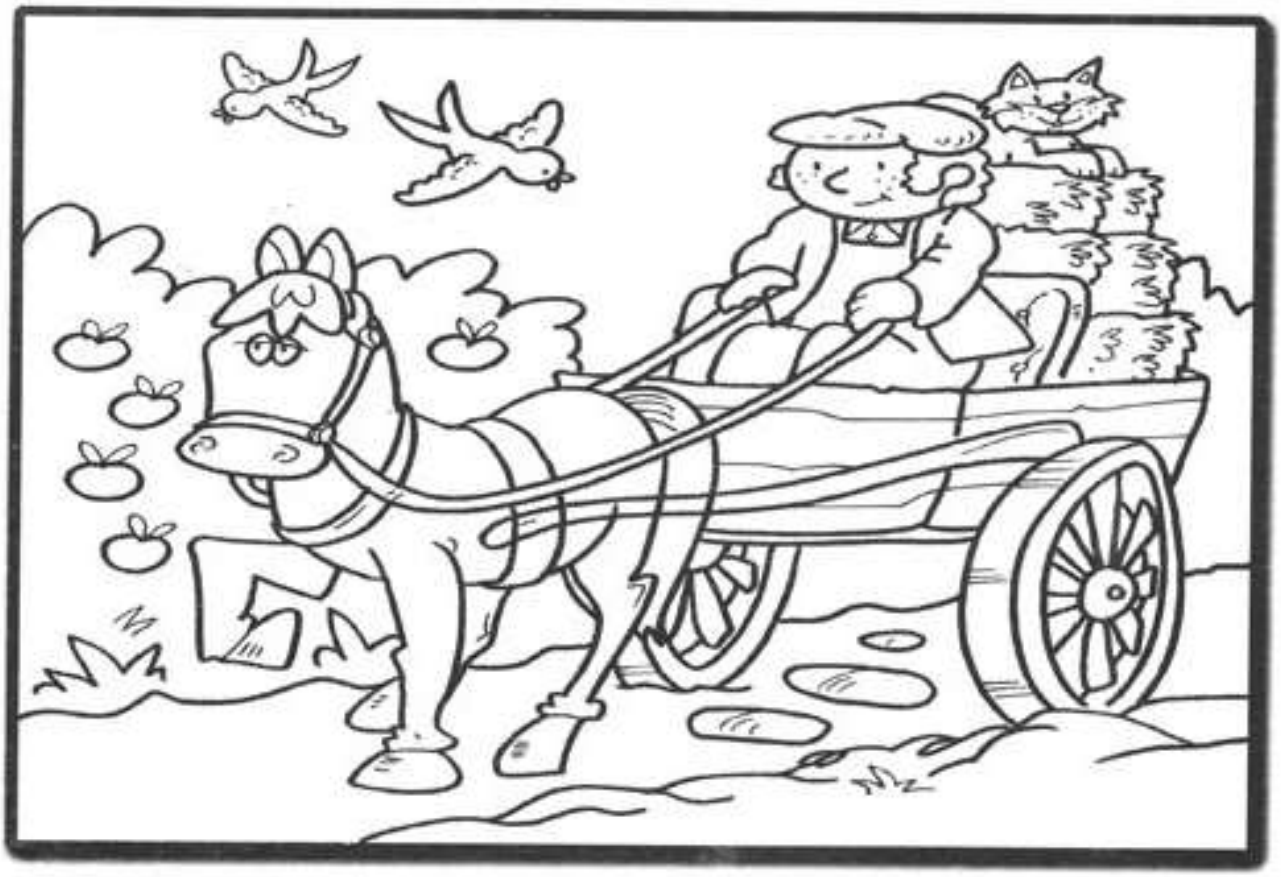

Trouve les 5 différences sur la 2e image.

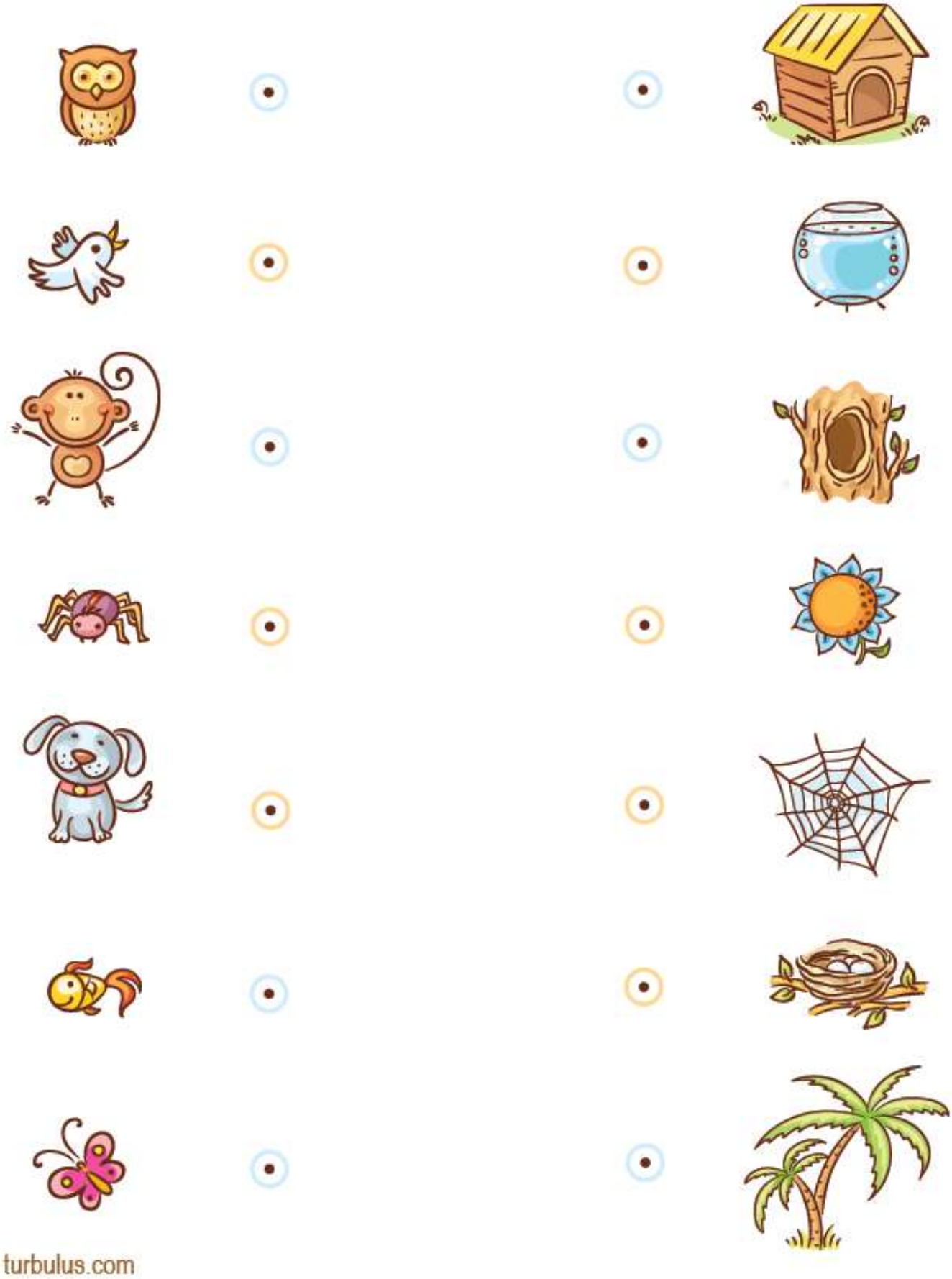

Sciences : connaissance du monde vivant. Relie chaque animal à son endroit de vie, sa maison.

<u>Géographie – situation spatiale</u> : Les labyrinthes. Trouve le chemin avec ton doigt avant d'utiliser ton crayon. Attention, ne touche les murs des chemins en trouvant les passages qui ne sont pas bloqués par des murs.

1 –

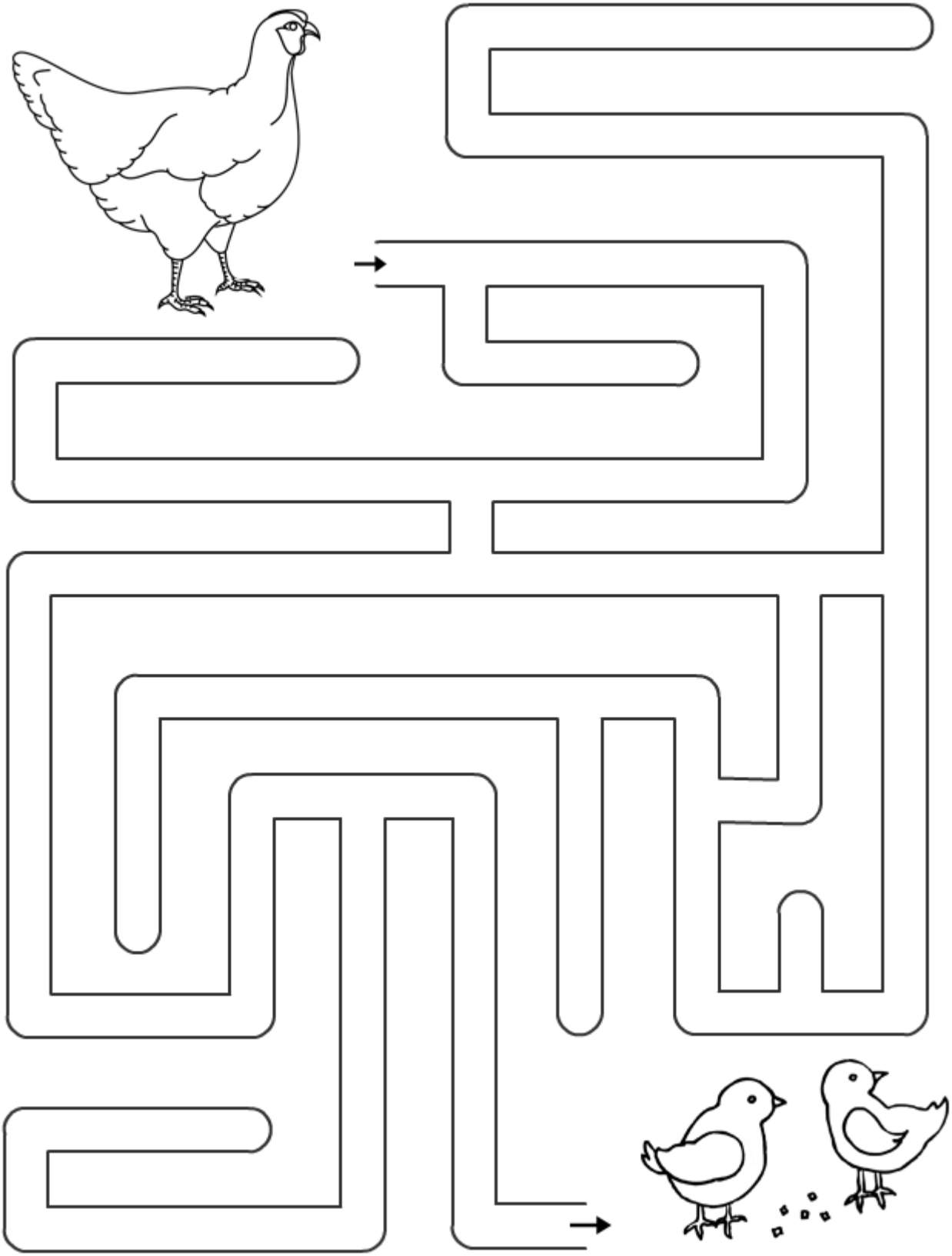

Aide la maman poule à retrouver ses poussins en traçant le chemin qu'elle doit suivre :

2 –

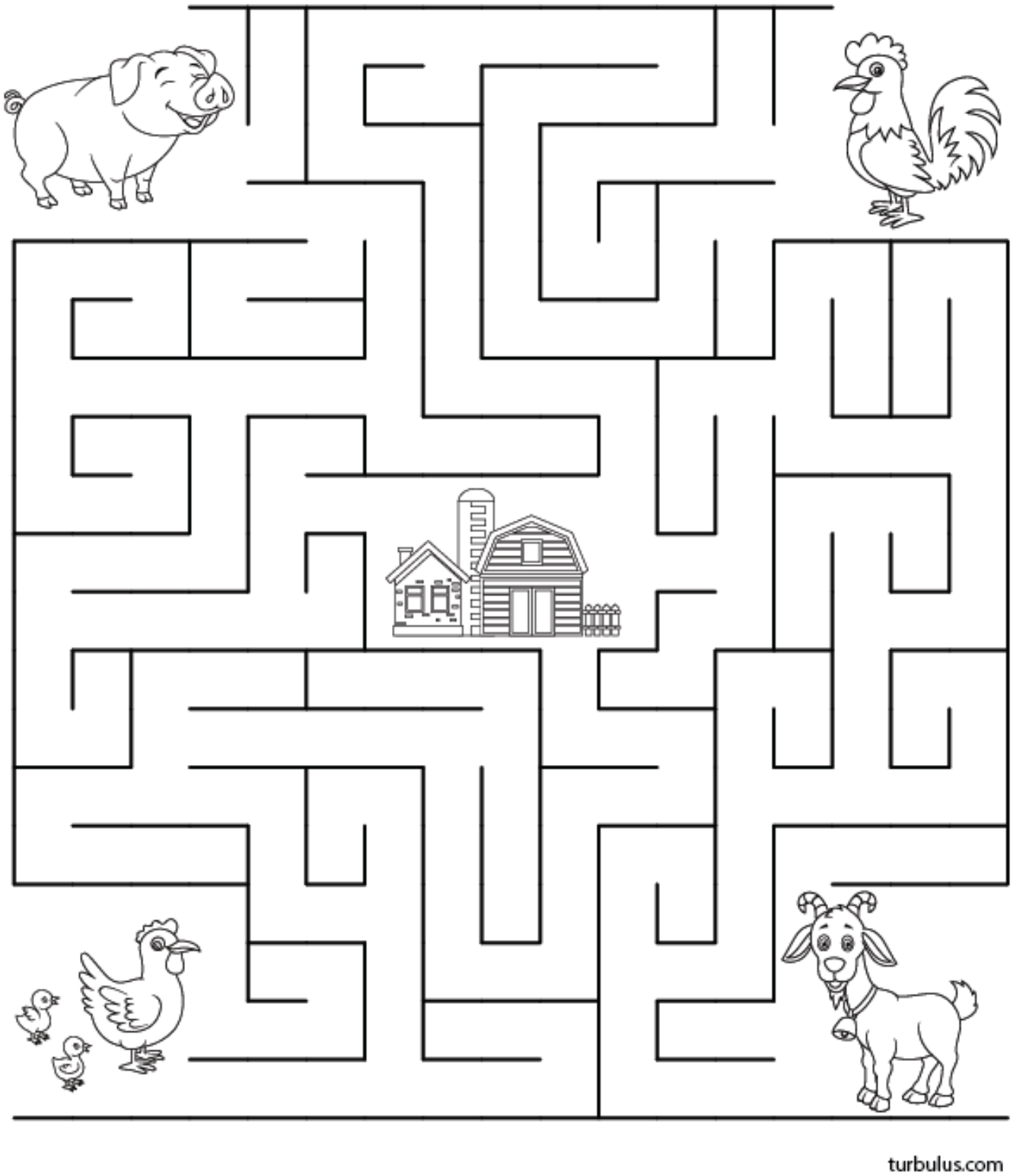

Aide les animaux à rentrer à la ferme.